Natasha Blank, Kjersti Melhus

MATEMATIKK

Bokmål

1A

Oppgavebok

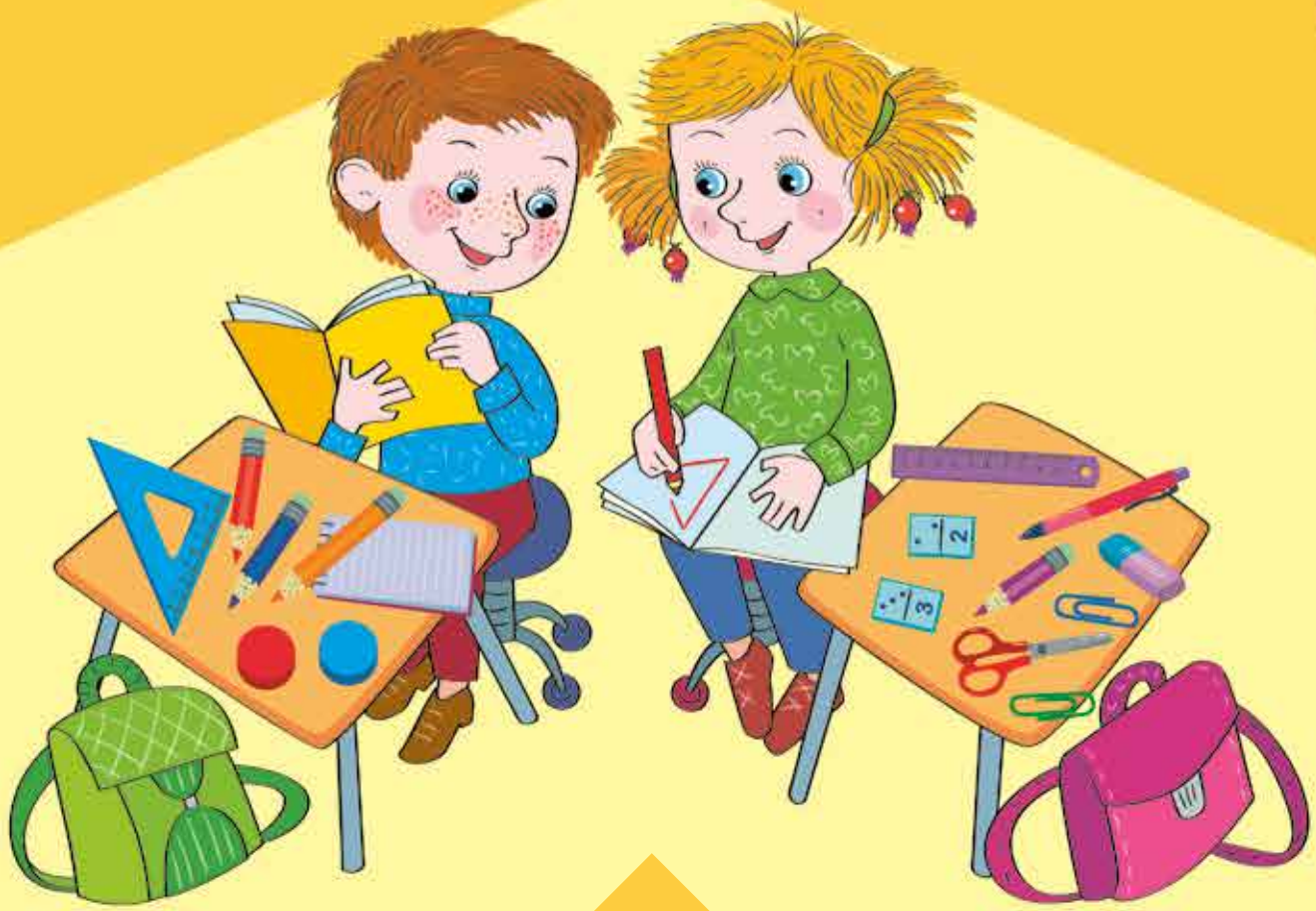

BARENTSFORLAG

Oppgavehefte 1A er en del av læreverket Matematikk 1- 7.
Læreverket følger læreplanen i matematikk 1.-7. trinn etter Kunnskapsløftet 2020.

© Barentsforlag, 2021
2. utgave/1. opplag 2021

Natasha Blank, Kjersti Melhus
En del av oppgavene er en bearbeiding av oppgaver fra Matematikk, 1. trinn, del 1 (I. Arginskaya, E. Benenson, L. Itina) og Matematikk, 1. trinn, Arbeidshefte 1 og 2 (E. Benenson, L. Itina).

Illustratør: Aleksandra Thomson

Trykkeri: Neografia, Slovakia

ISBN 978-82-93729-40-2

Materialet i denne boka er omfattet av åndsverklovens bestemmelser. Ifølge lov om opphavsrett til åndsverk er det ikke tillat å kopiere eller mangfoldiggjøre denne boka eller deler av den uten skriftlig tillatelse fra copyright-innehaverne. Kopiering i strid med lov eller avtale kan medføre erstatningsansvar og inndragning, og kan straffes med bøter eller fengsel.

Alle henvendelser om utgivelse av læreverket kan rettes til:
Barentsforlag
Fr. Nansensgt. 11
9900 Kirkenes
E-post: post@barentsforlag.com

www.barentsforlag.com
www.matematikklandet.no

Natasha Blank, Kjersti Melhus

MATEMATIKK

Oppgavebok 1A

Bokmål

BARENTSFORLAG

TEGNFORKLARING:

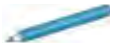 Bruk blyant med denne fargen.

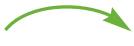 Tegn pil med denne fargen.

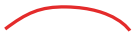 Tegn strek med denne fargen.

● Utvidelse av oppgaven.

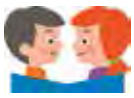 Diskuter med en medelev.

LEGG MERKE TIL FØLGENDE

Slik holder vi blyanten.

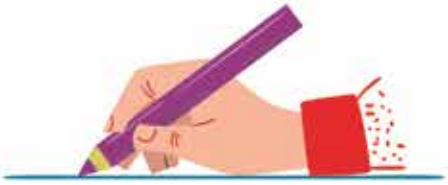

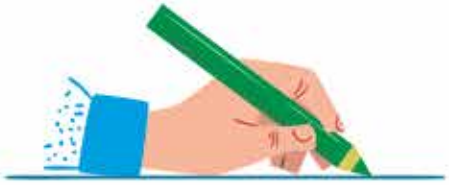

Slik plasserer vi boken når vi skal skrive.

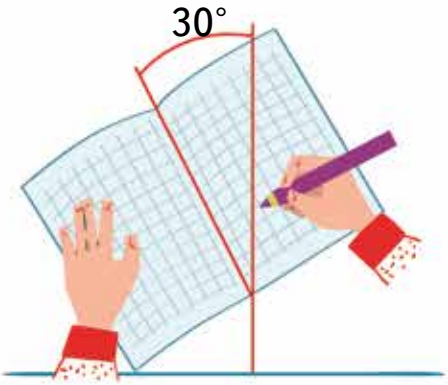

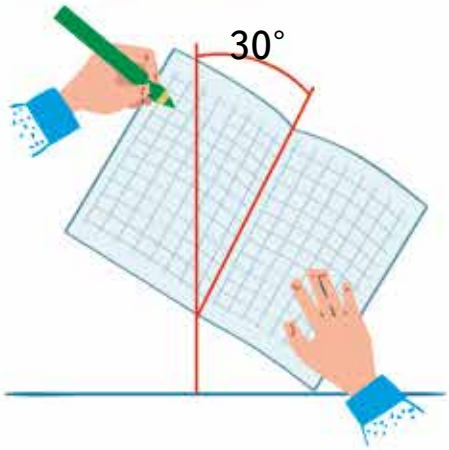

Slik plasserer vi arket når vi skal tegne.

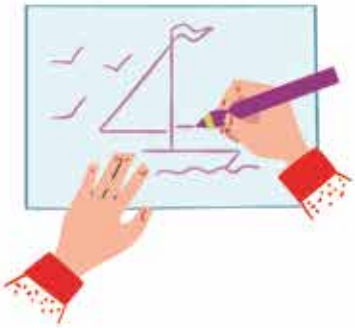

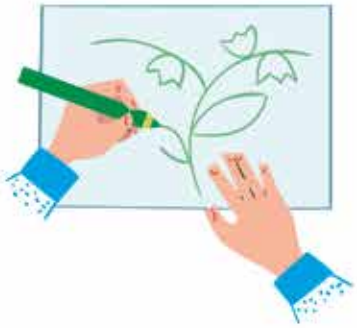

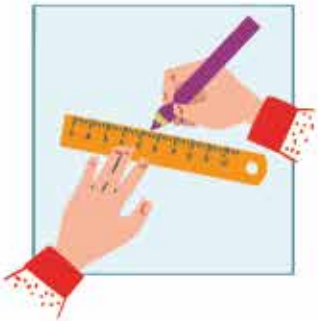

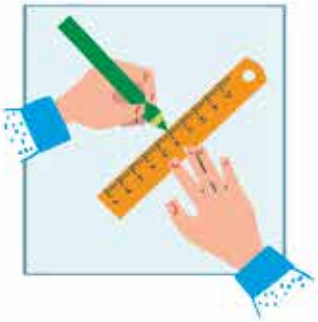

Å SAMMENLIKNE

1 Fortsett mønsteret.

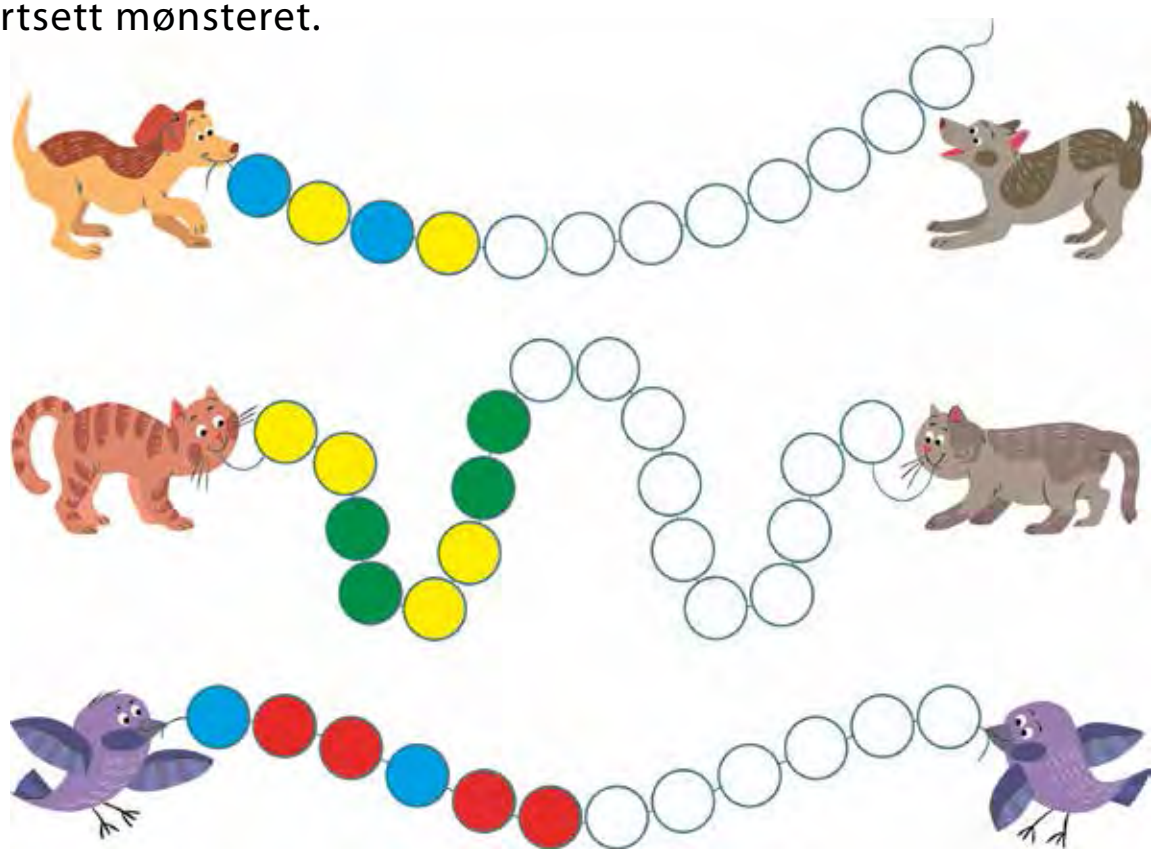

2 Hva passer sammen? (Bruk regelen som er vist.)

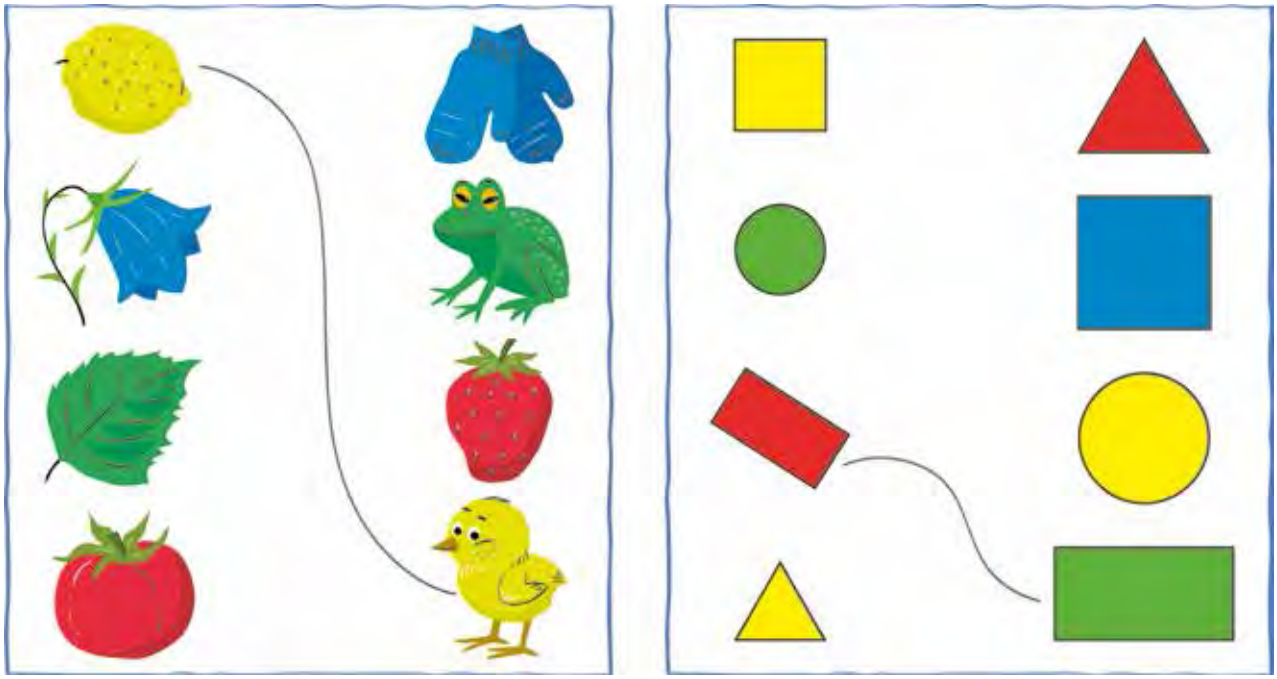

3

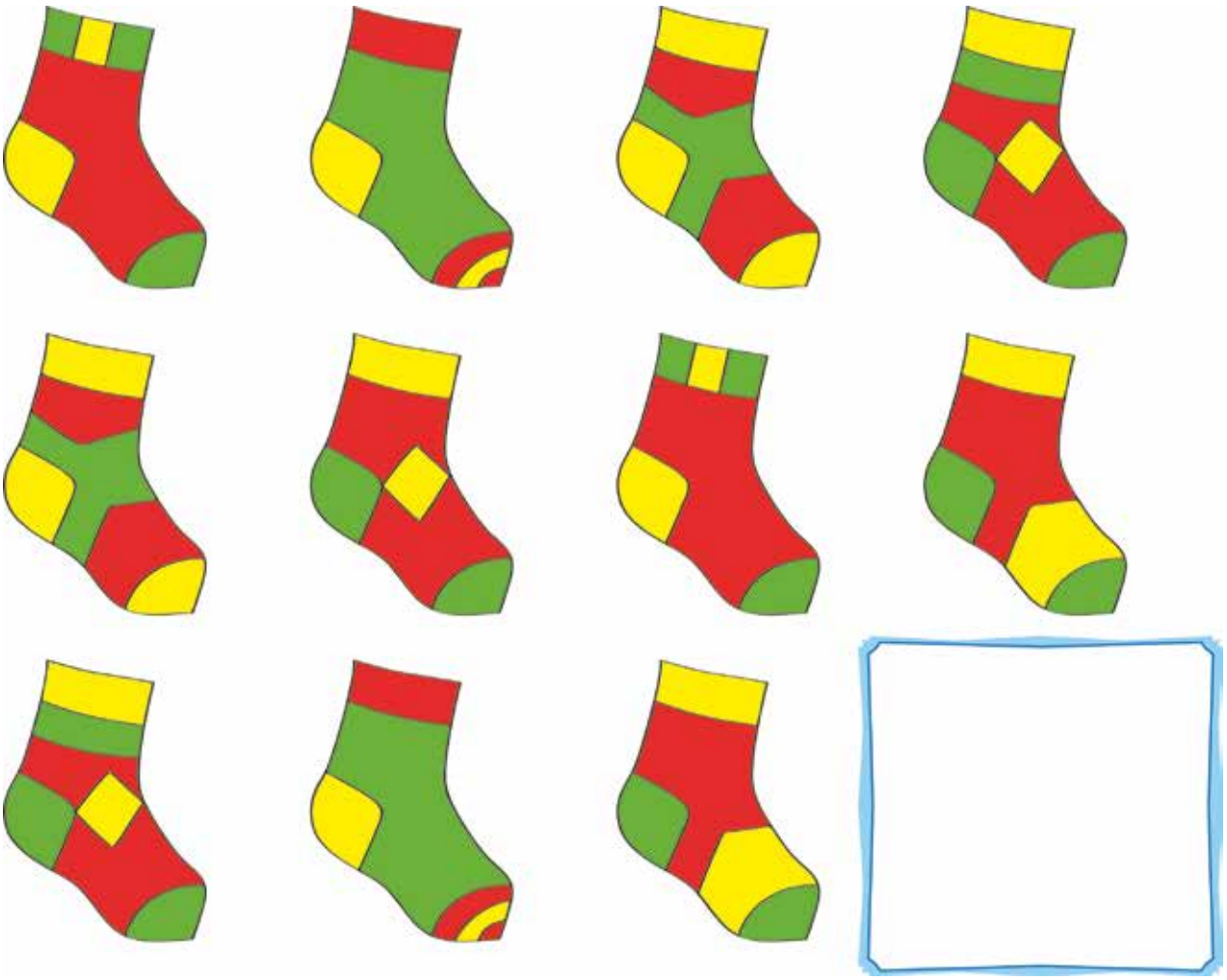

Tegn strek mellom sokkene som hører sammen.

Tegn en sokk som passer til den som ble til overs.

4

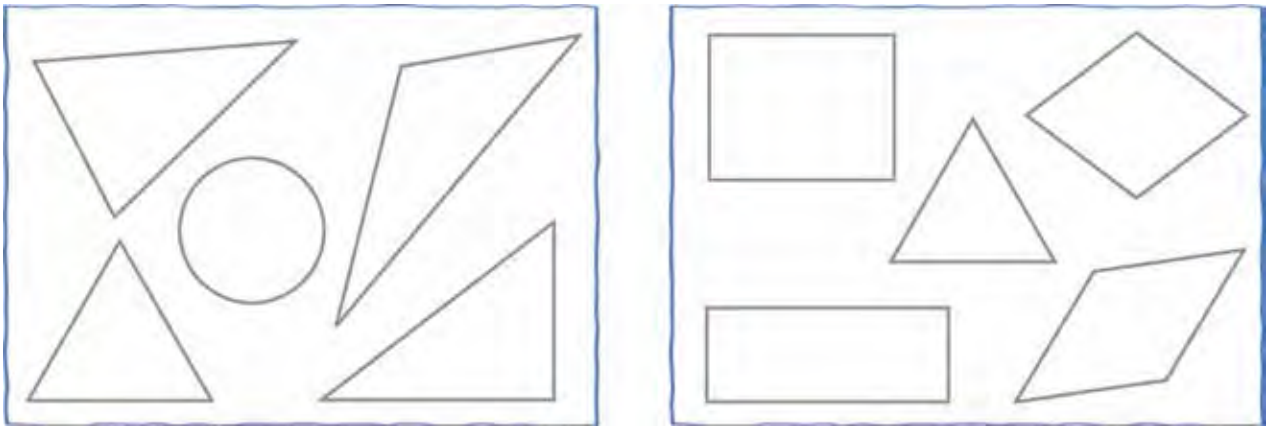

Fargelegg figuren som ikke passer inn.

5

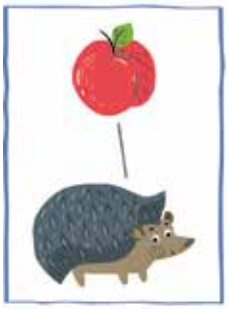

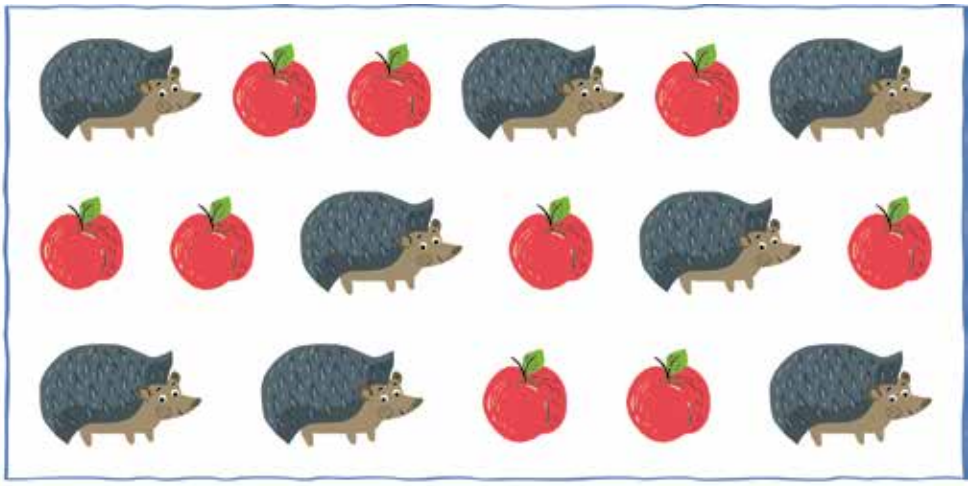

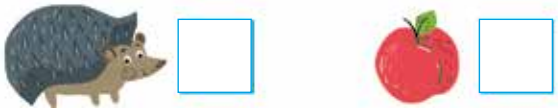

Hva er **flest** av? Sett kryss.

6 Plasser i rekkefølge etter størrelsen.

mindre og mindre

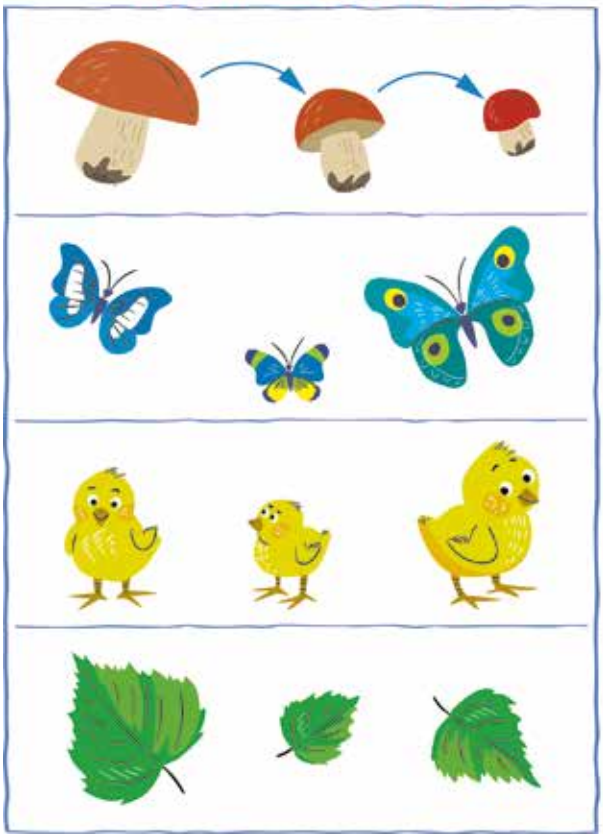

større og større

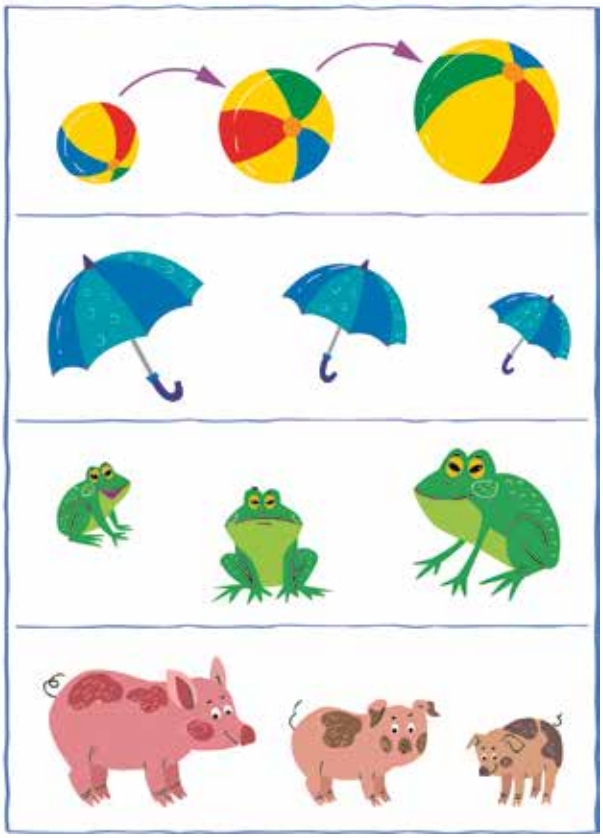

7 Vis en vei fra musen til osten.

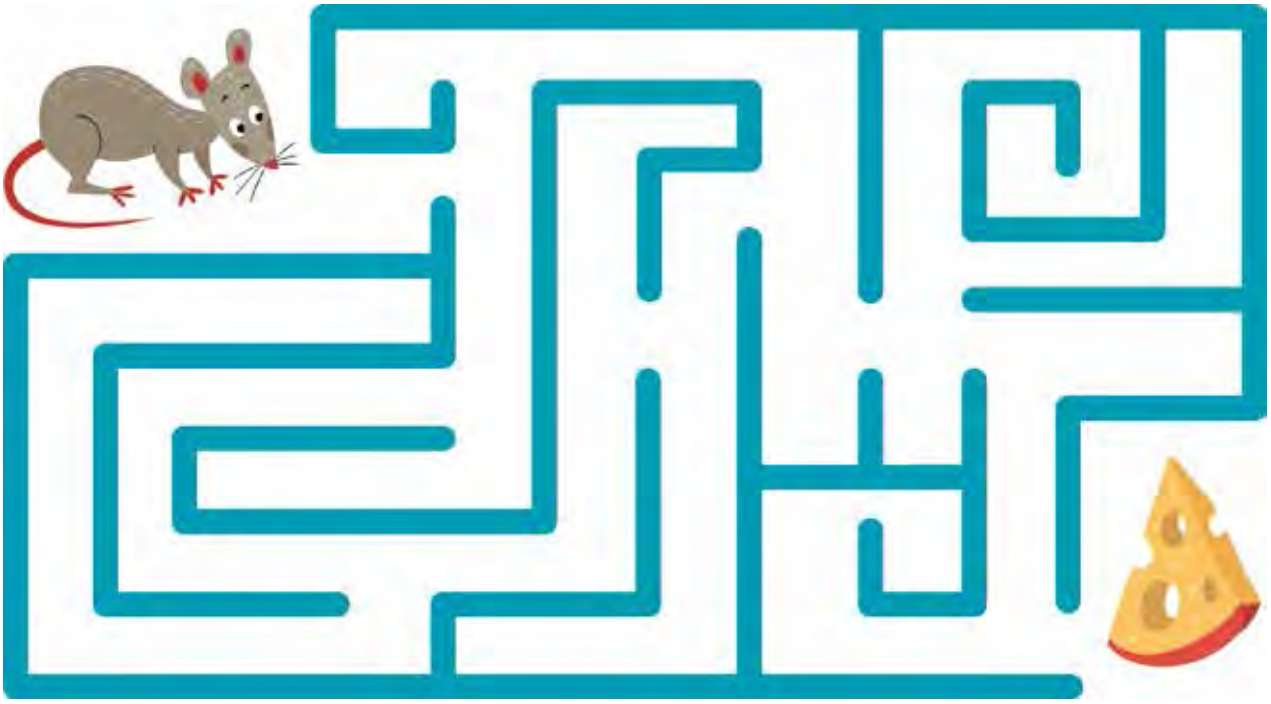

8 Tegn rundt bildet med **flest**.

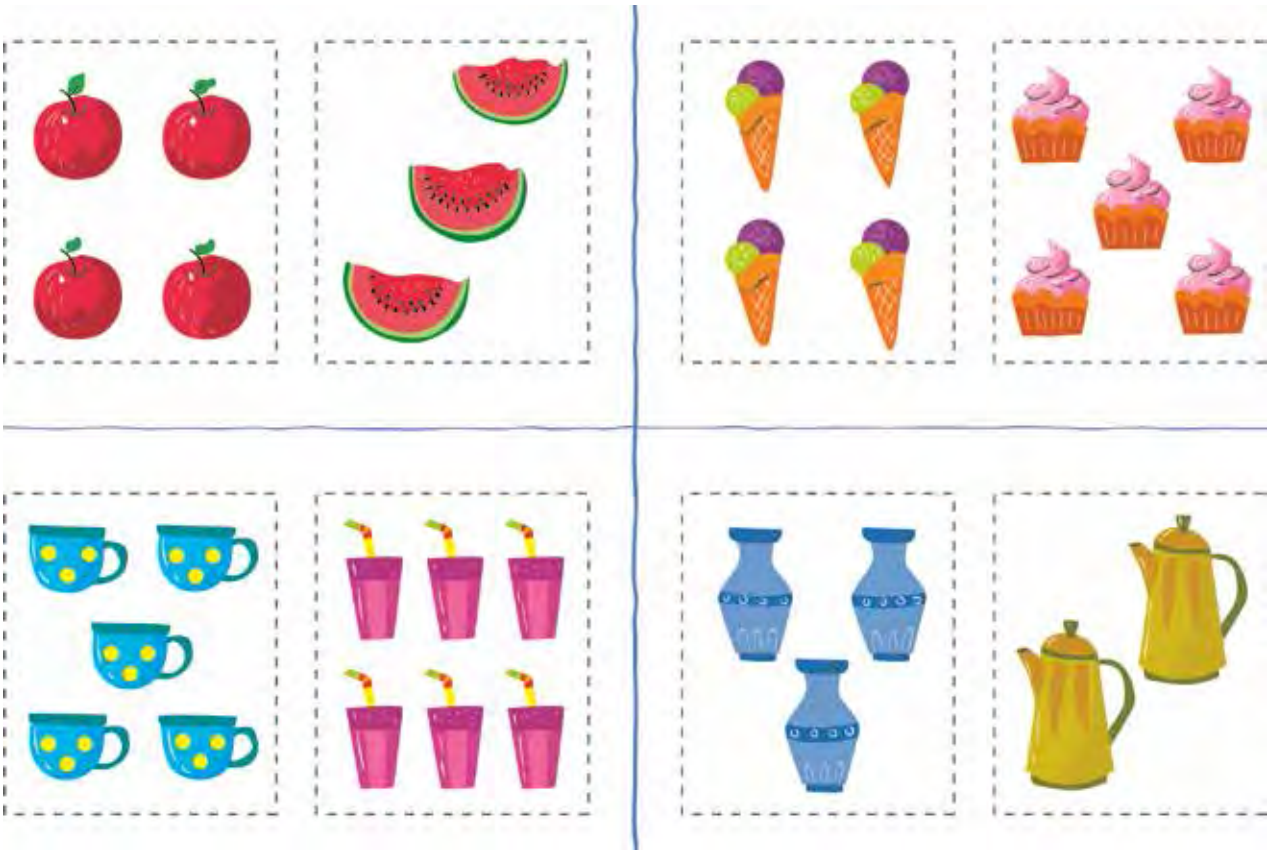

9

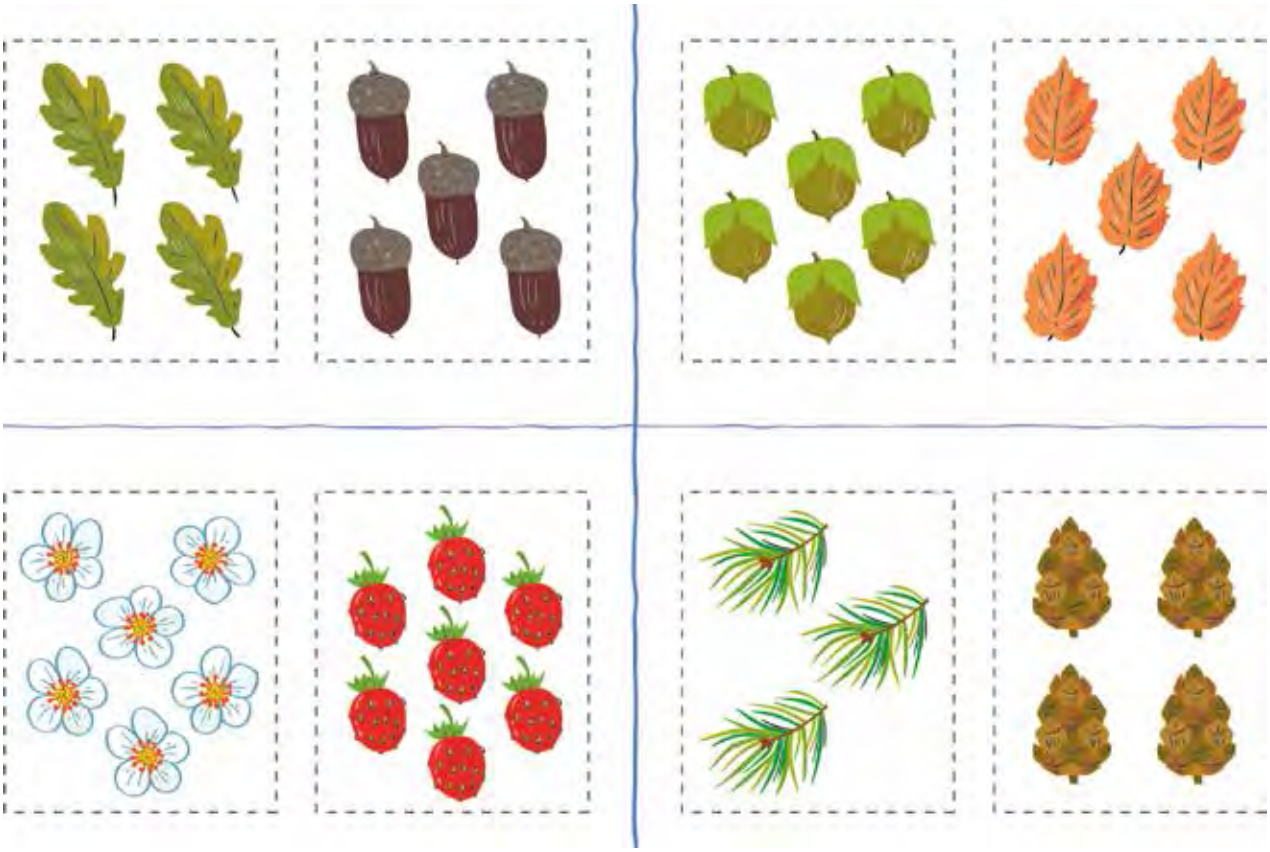

Tegn rundt bildet med **færrest.**

10

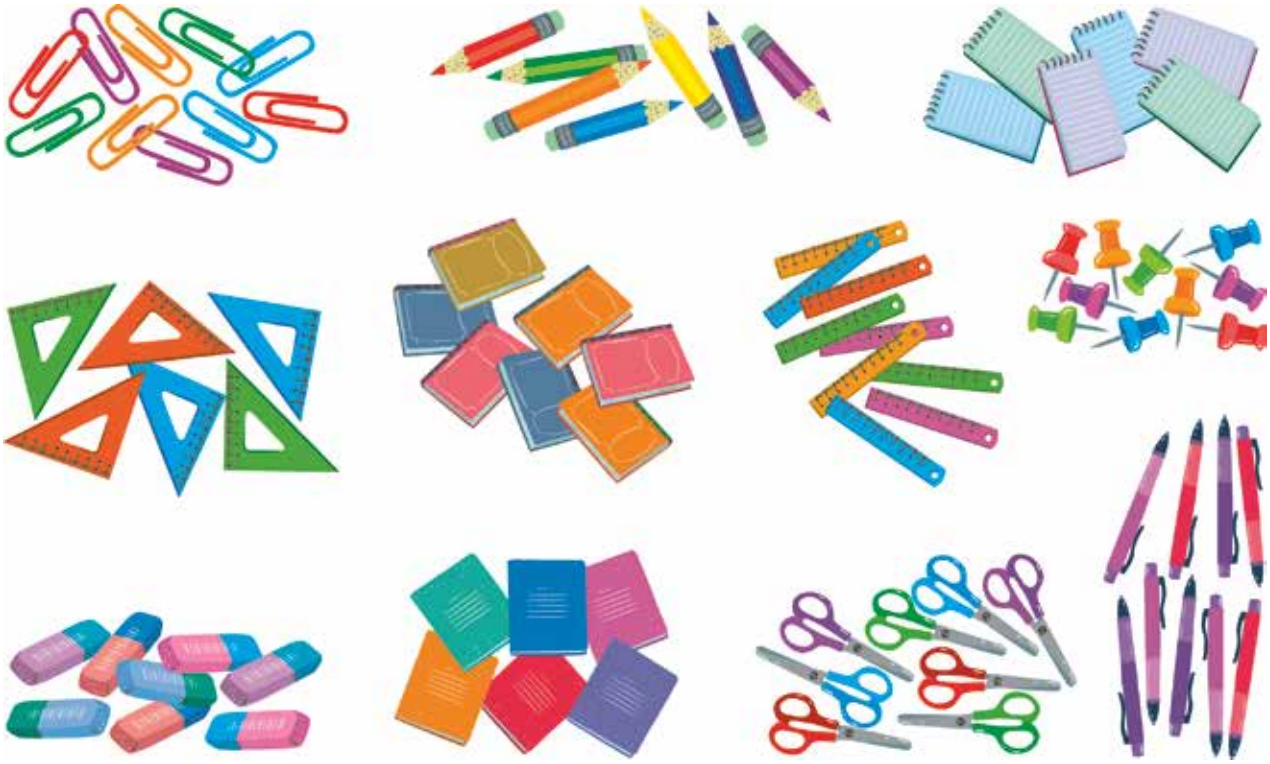

Tegn strek mellom grupper med **like mange**.

11

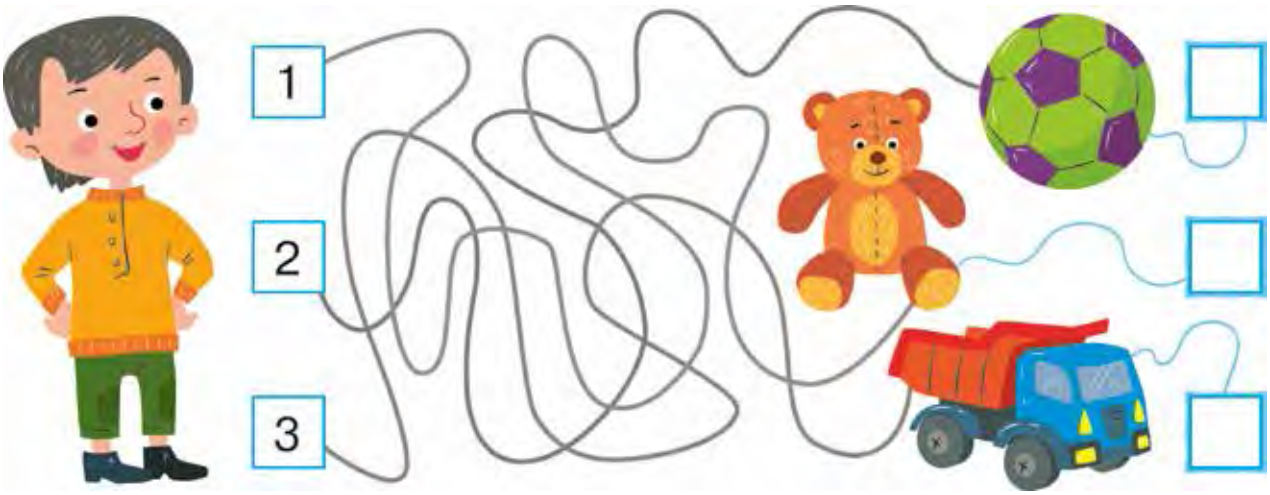

Hvilken vei fører til hvilket leketøy?

12

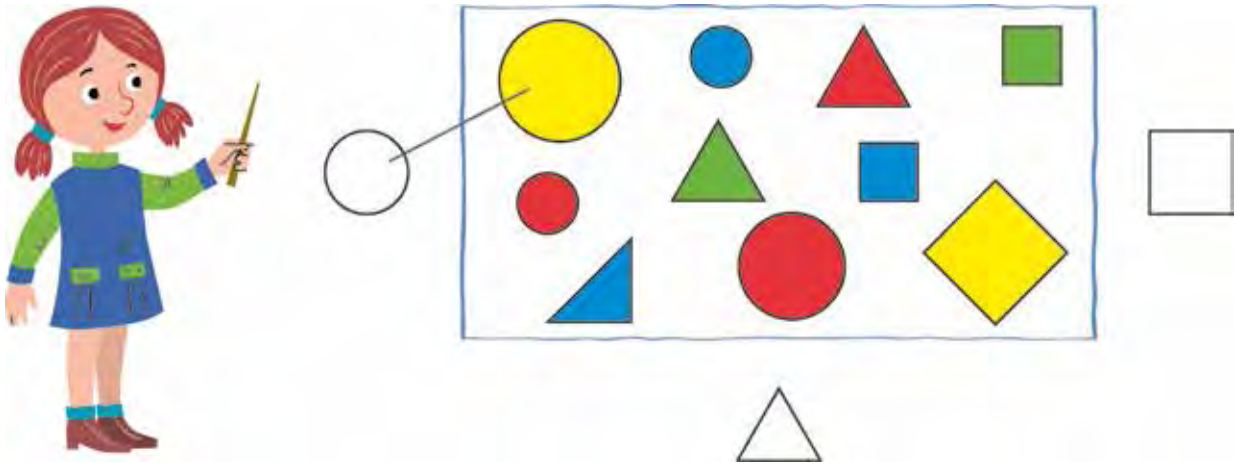

Finn like typer figurer.

13

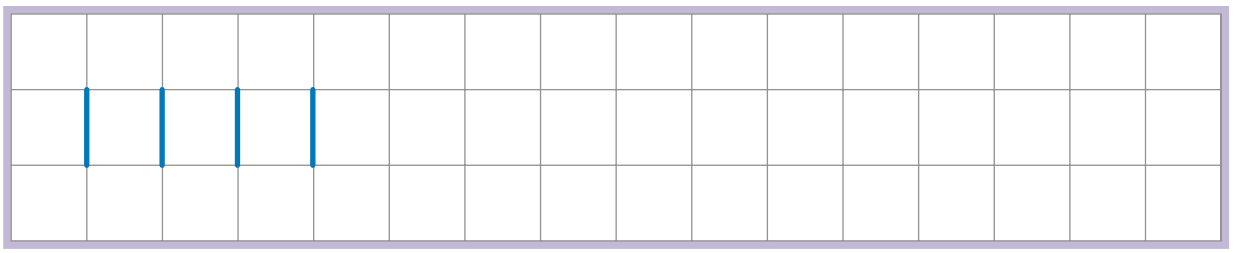

Fortsett mønsteret.

14 Hvor mange er det? Tegn strek til riktig tall.

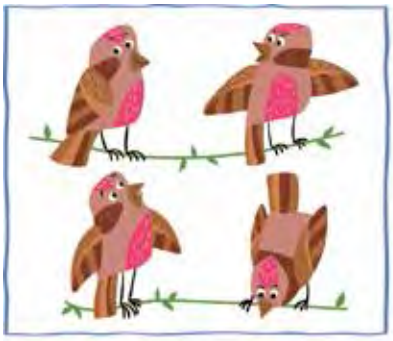

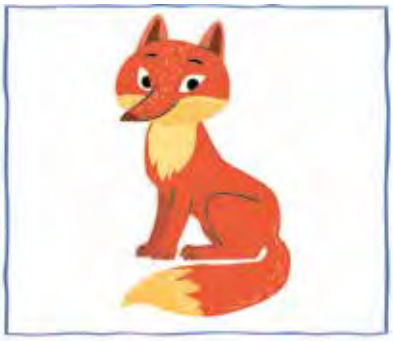

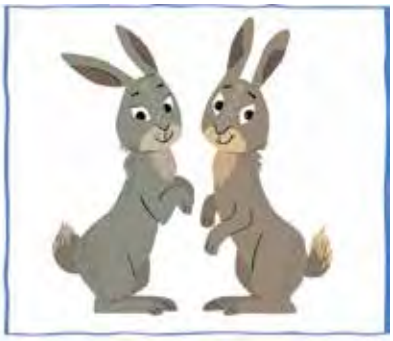

1 2 3 4 5

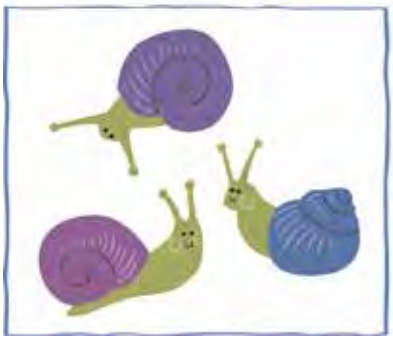

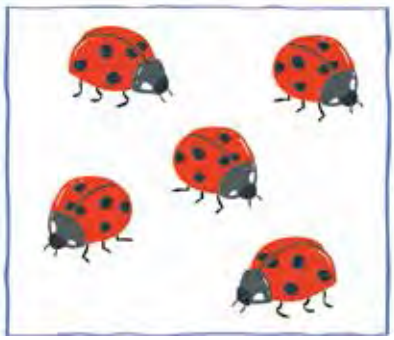

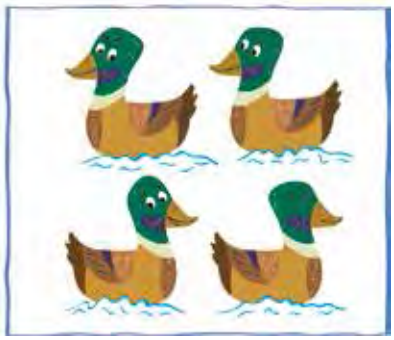

15 Fortsett mønsteret.

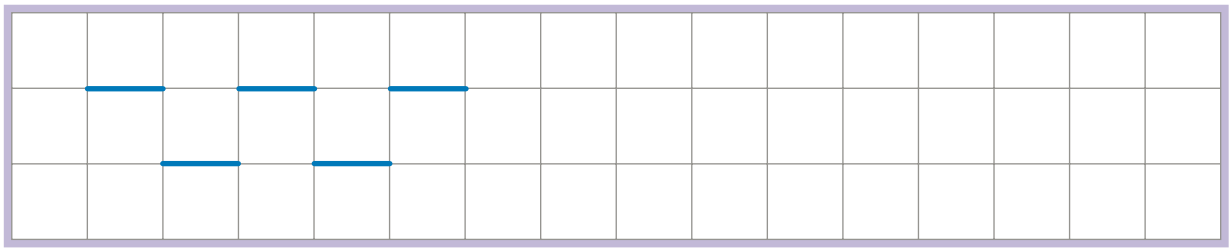

Lag ditt eget mønster.

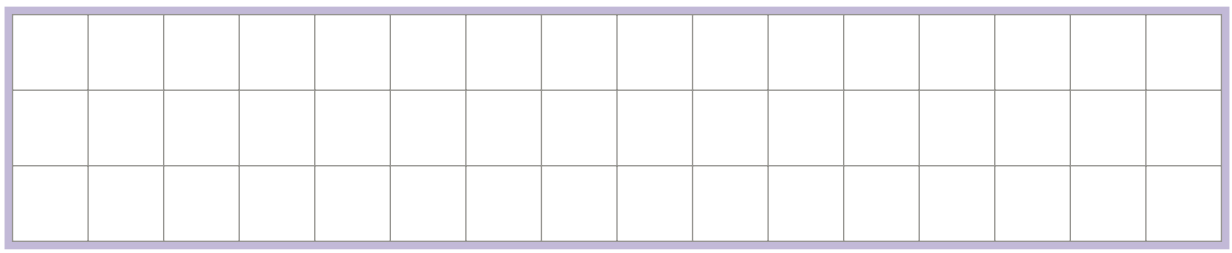

16

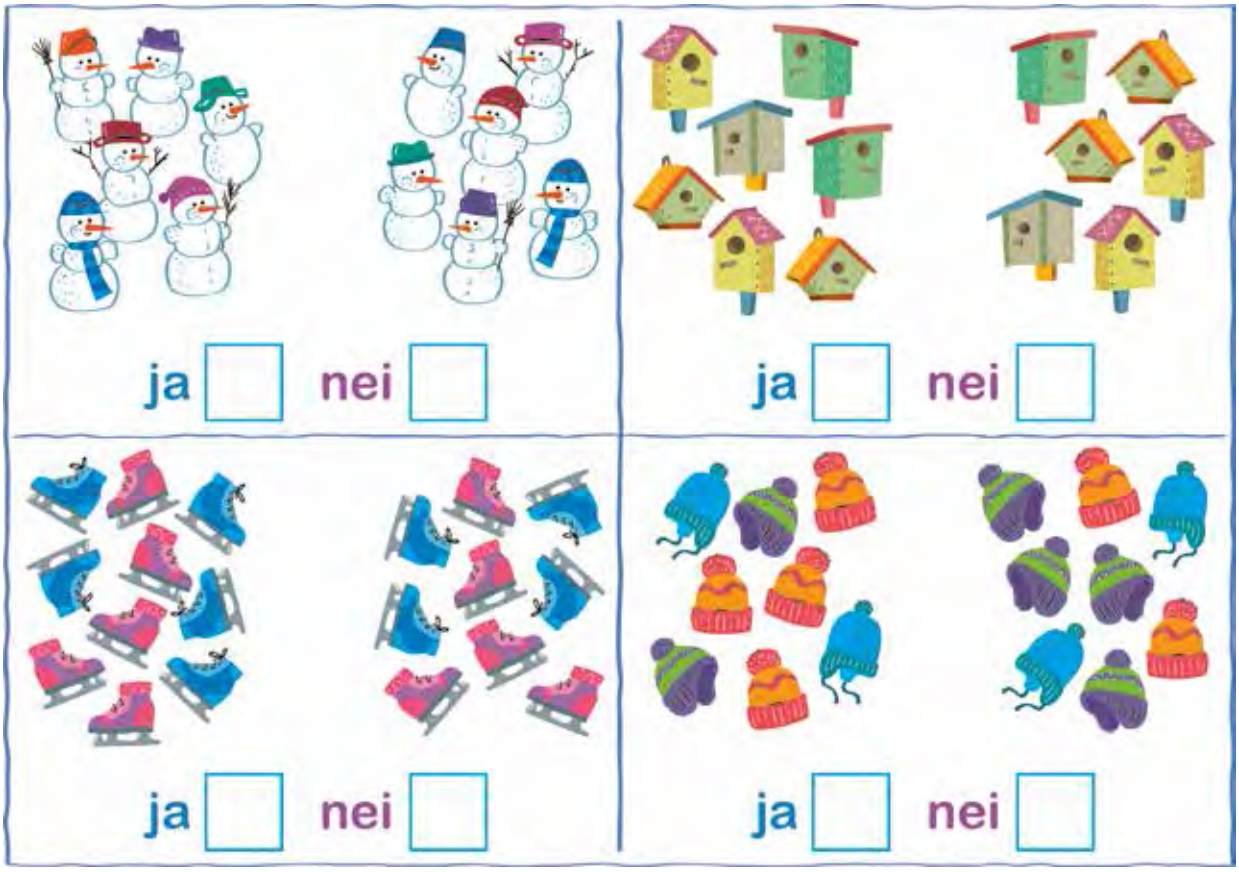

Er det **like mange**? Sett kryss.

17

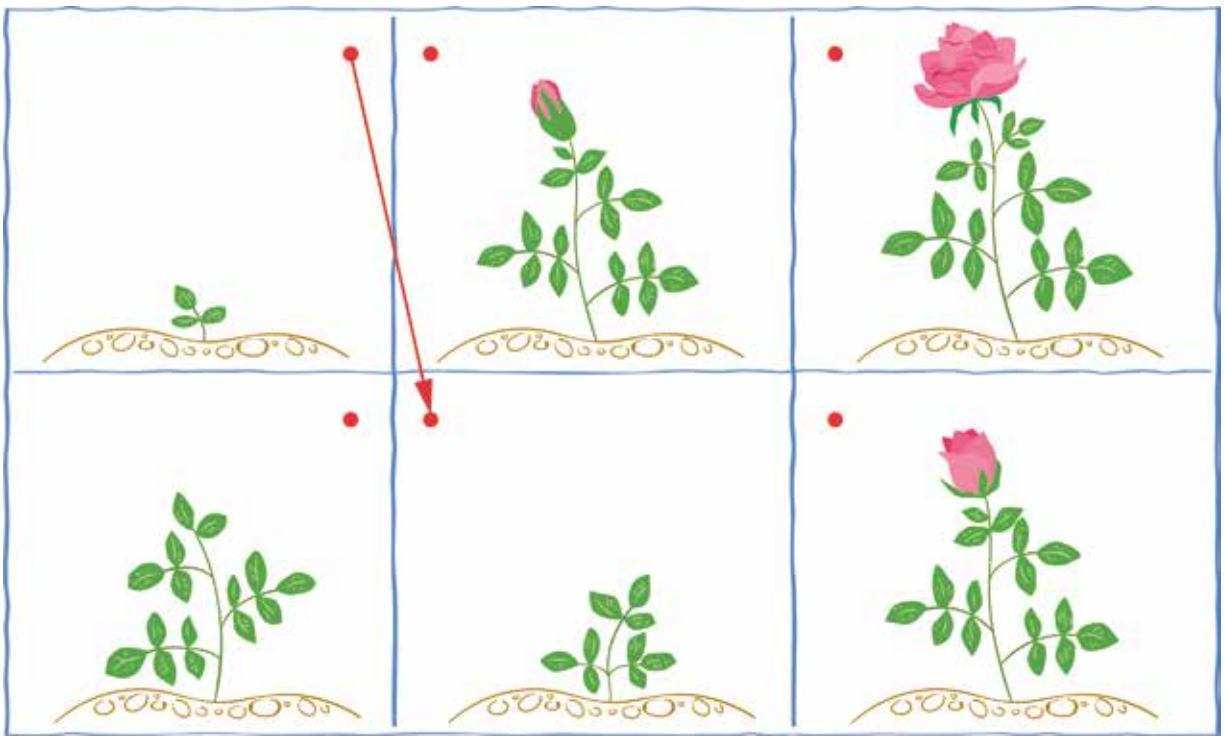

I hvilken rekkefølge er bildene tatt? Vis med piler.

18

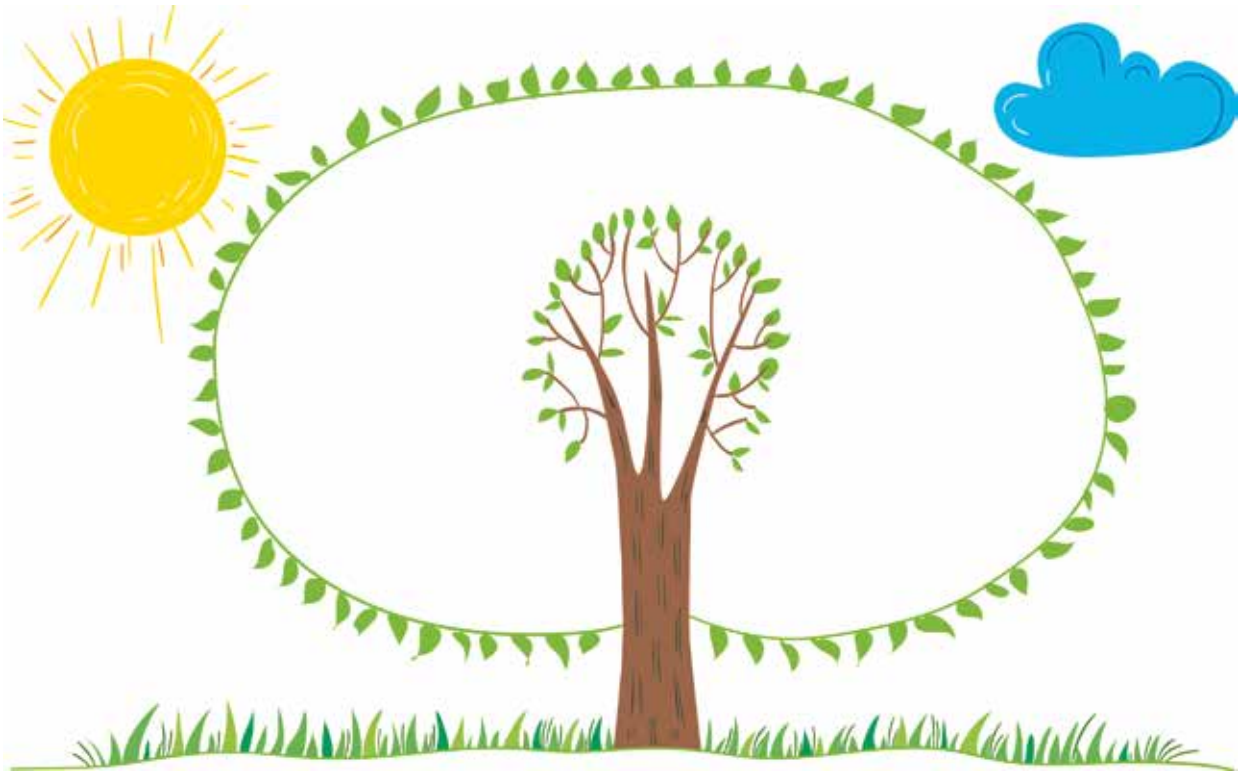

Tegn noen **få** store røde epler til venstre i epletreet og **mange** små grønne epler til høyre.

Tegn det som du ser **oppe** og **nede** på bildet:

OPPE	NEDE

19

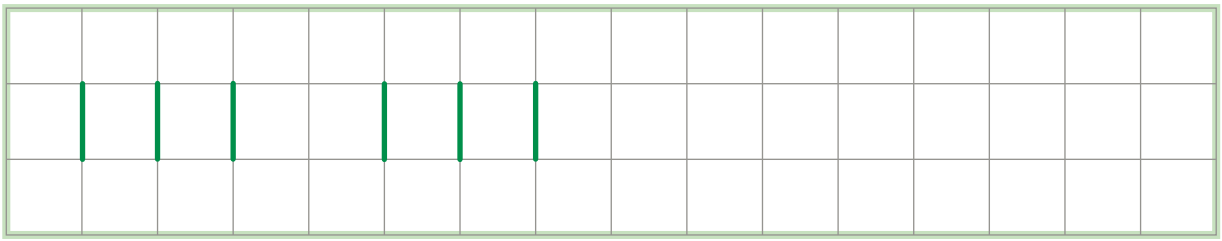

Fortsett mønsteret.

20

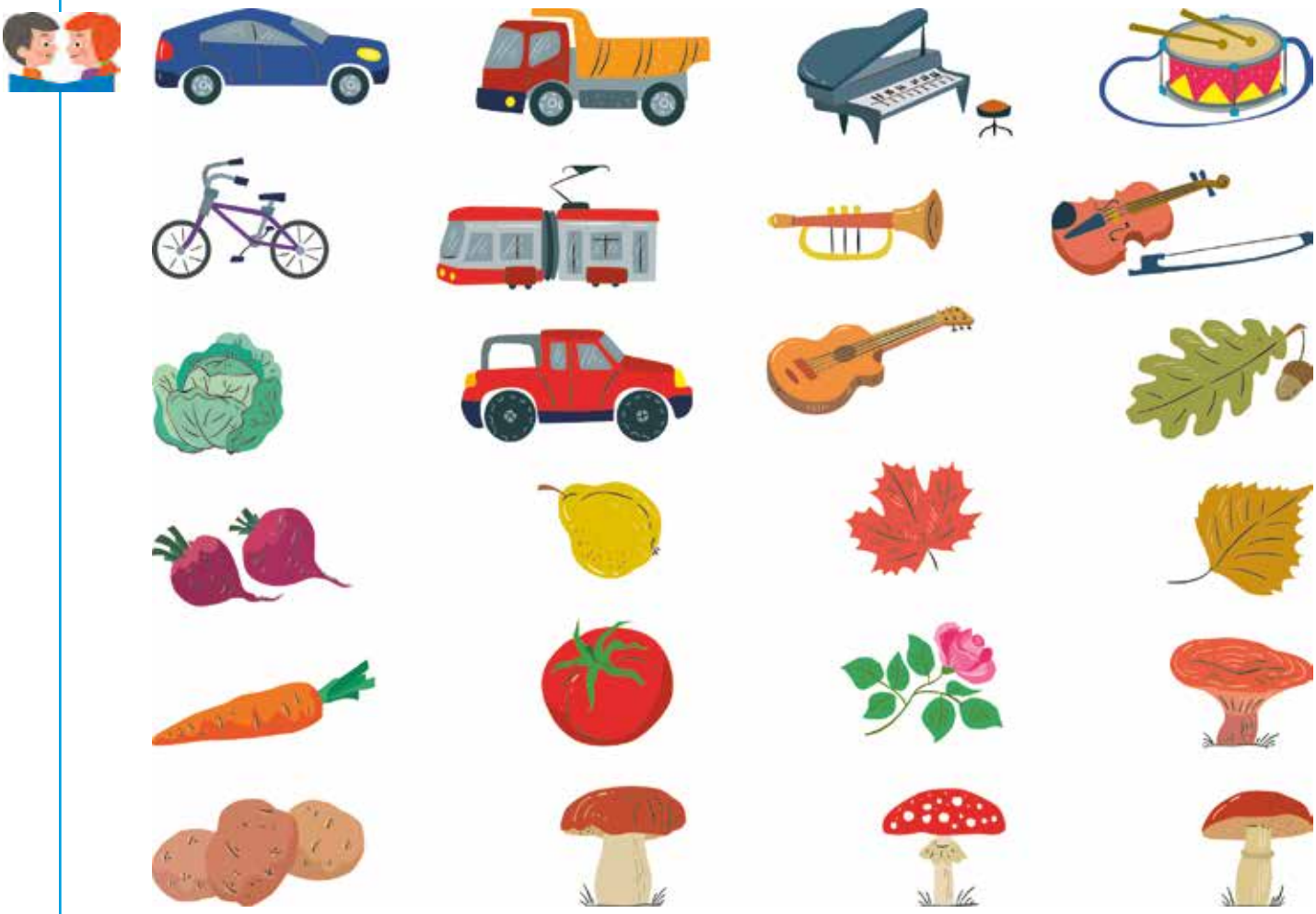

Tegn ring rundt det som hører sammen.

21

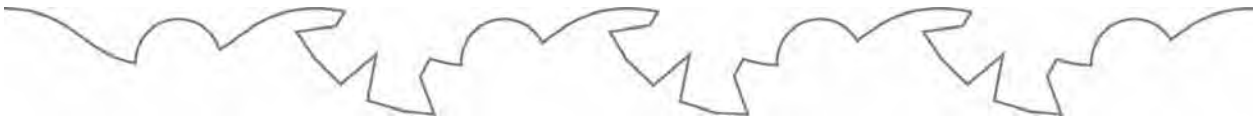

Tegn sju punkt som ikke er på linjen.
Tegn færre enn sju punkt på linjen.

Hvor mange punkt er det på linjen? Strek under tallet:

1	2	3	4	5	6	7	8

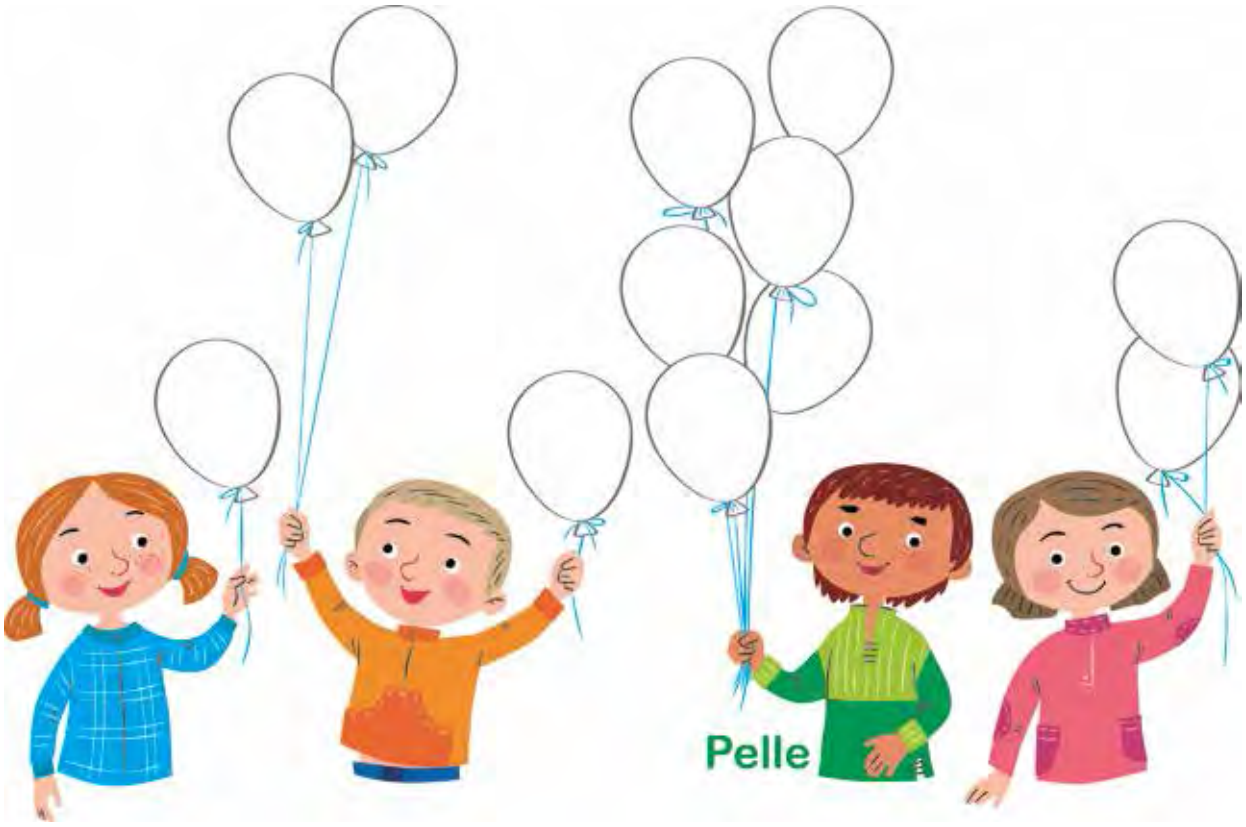

22 Tegn slik at alle har **like mange** ballonger som Pelle.

23

tegn 2 flere	tegn 3 flere	tegn 4 flere
tegn 3 flere	**tegn 5 flere**	**tegn 6 flere**

24

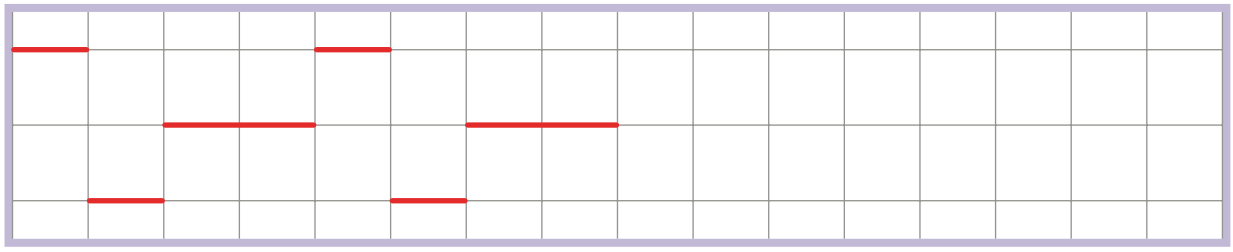

Fortsett mønsteret.

25

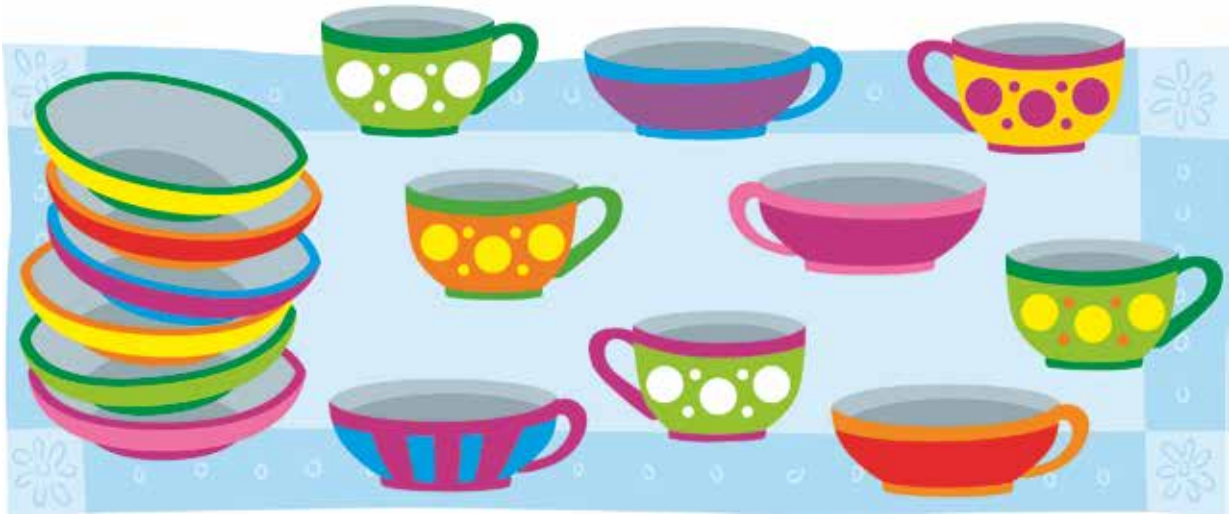

Hver kopp skal ha et fat. Er det mange nok fat?
Strek under:

JA NEI

- Hvor mange fat er det? Strek under tallet.
- Hvor mange kopper er det? Strek under tallet.

1	2	3	4	5	6	7	8	9

26

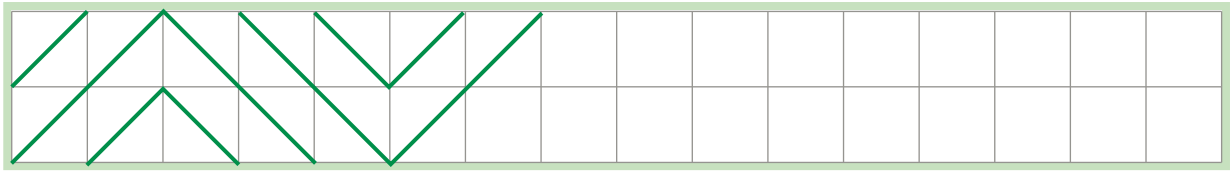

Fortsett mønsteret.

27 Hvor mange er det? Tegn strek til riktig tall.

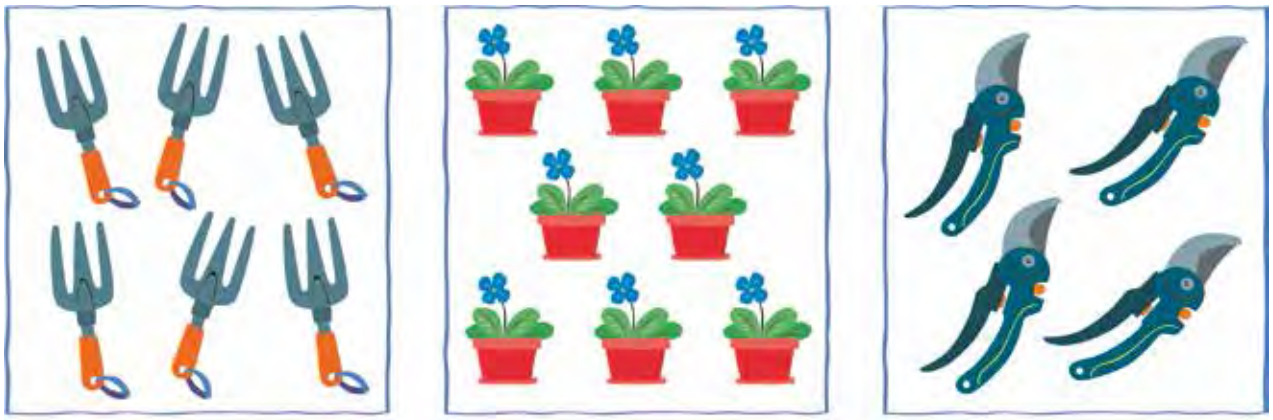

4 5 6 7 8 9

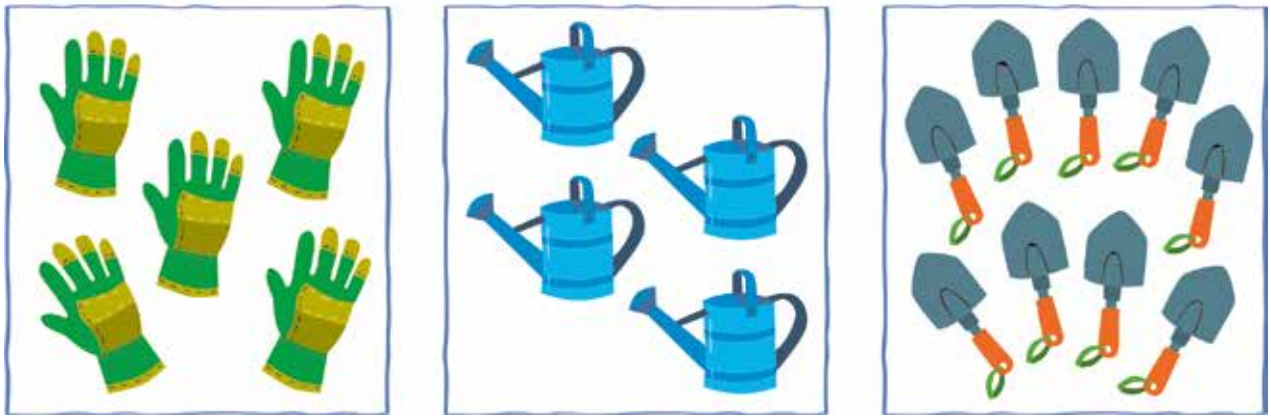

28

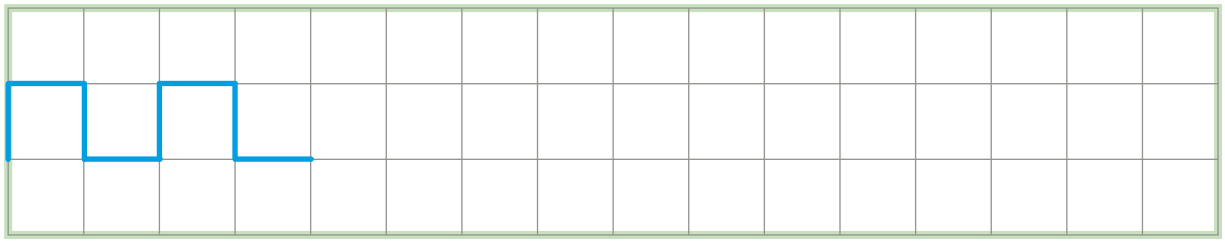

Fortsett linjen.

Tegn mange punkt under linjen.

Tegn noen få punkt over linjen.

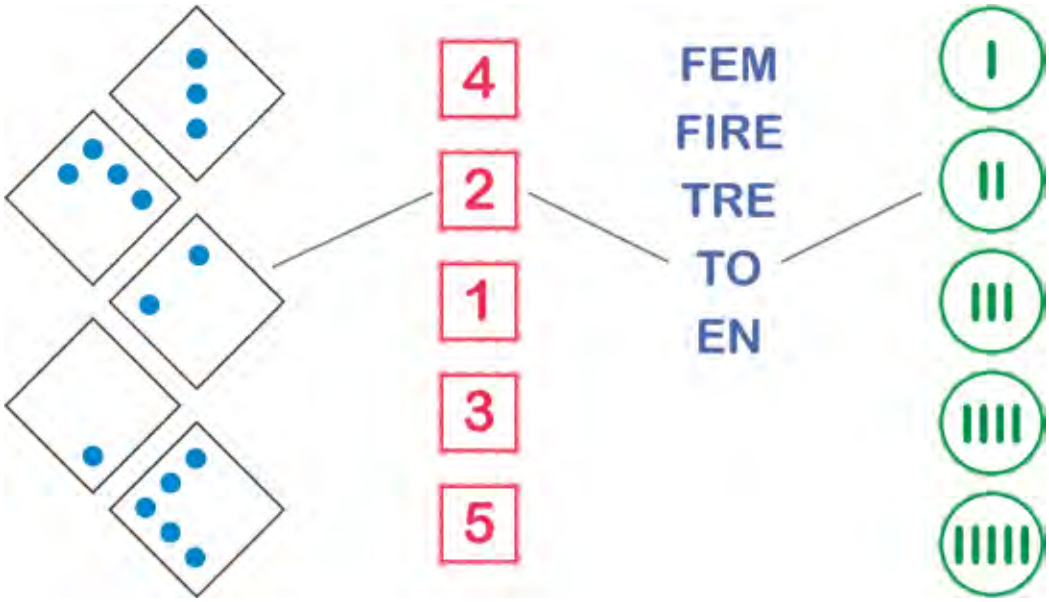

29 Hva hører sammen?

30

	tegn flere		tegn færre	
		_____		_____
		_____		_____
		_____		_____
		_____		_____

Hvor mange tegnet du? Vis med streker eller tall.

31

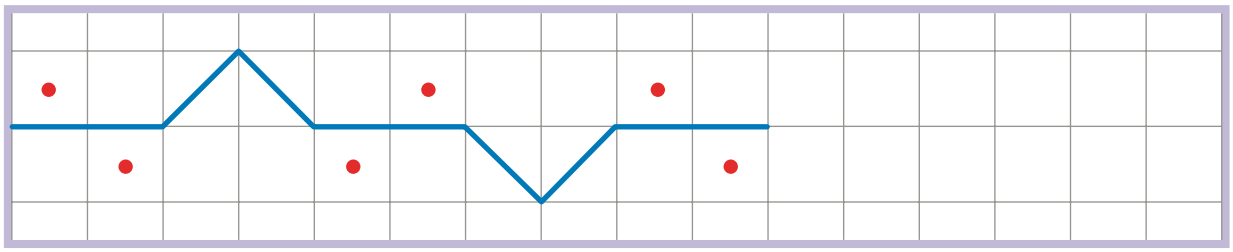

Fortsett mønsteret.

Hvilken farge er det på linjen? Fargelegg svaret: ⬭.

32

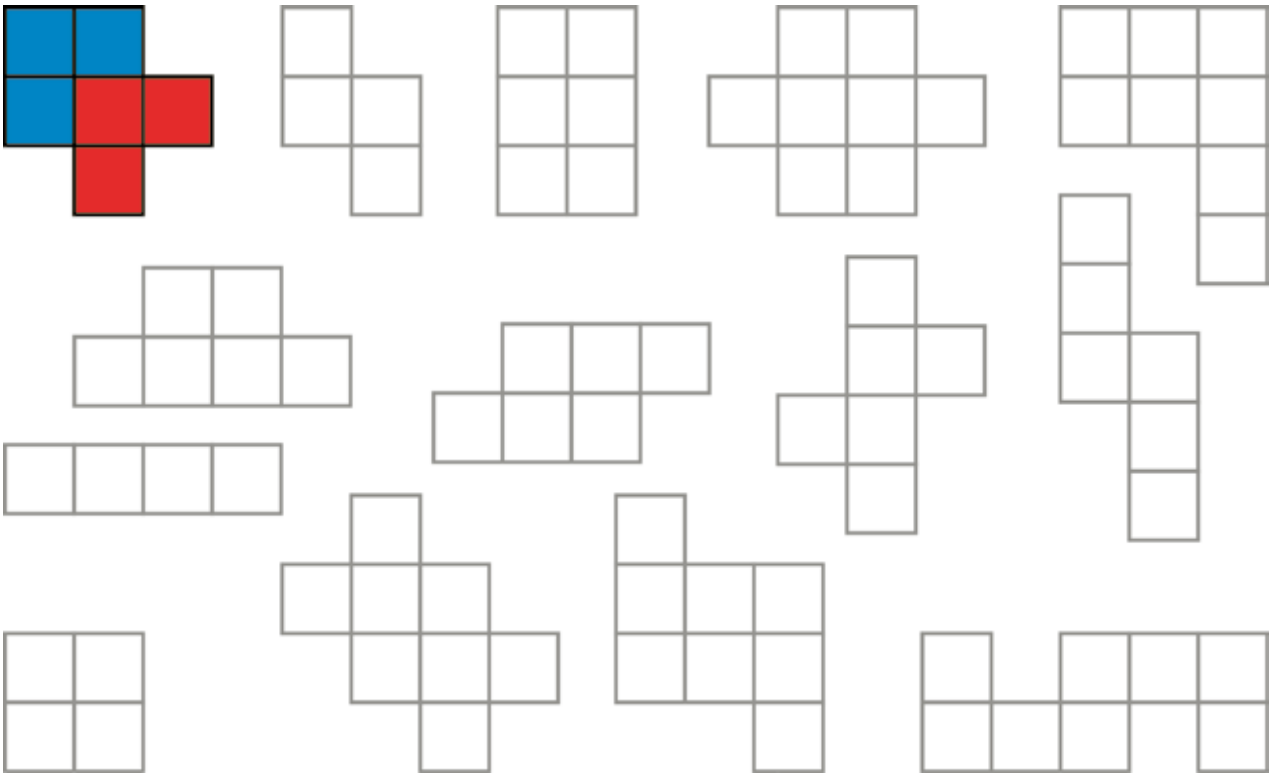

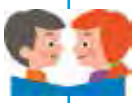

Del figurene i to deler med samme form. Fargelegg delene **rød** og **blå**.

Hvor mange ruter av hver farge er det i hver figur? Fortell.

33 Fortsett mønsteret.

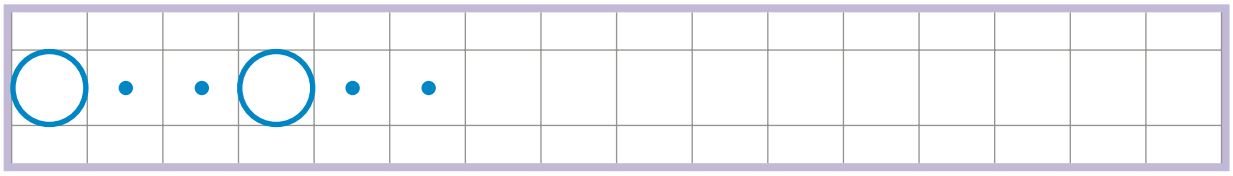

34 Lag en modell som passer til bildet.

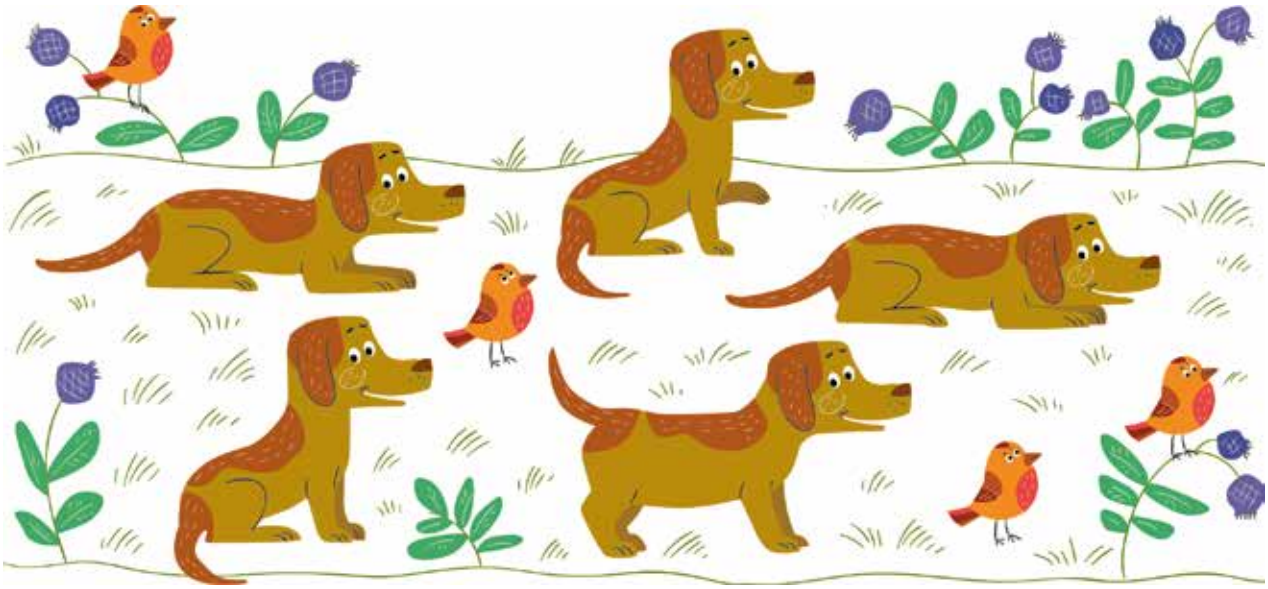

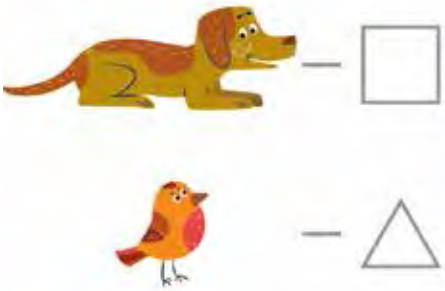

Hvor mange hunder er det? Strek under tallet.

Hvor mange fugler er det? Strek under tallet.

Hvor mange dyr er det til sammen? Strek under tallet.

1	2	3	4	5	6	7	8	9

- Lag andre spørsmål til bildet.